NOME: _____ TURMA: _____

PROFESSOR (A): _____ DATA: _____

PALAVRA CRUZADA: NÚMEROS DE 1 A 10

CONTE A QUANTIDADE DE CADA TIPO DE ANIMAL E ESCREVA O NÚMERO, POR EXTENSO, NA CRUZADINHA:

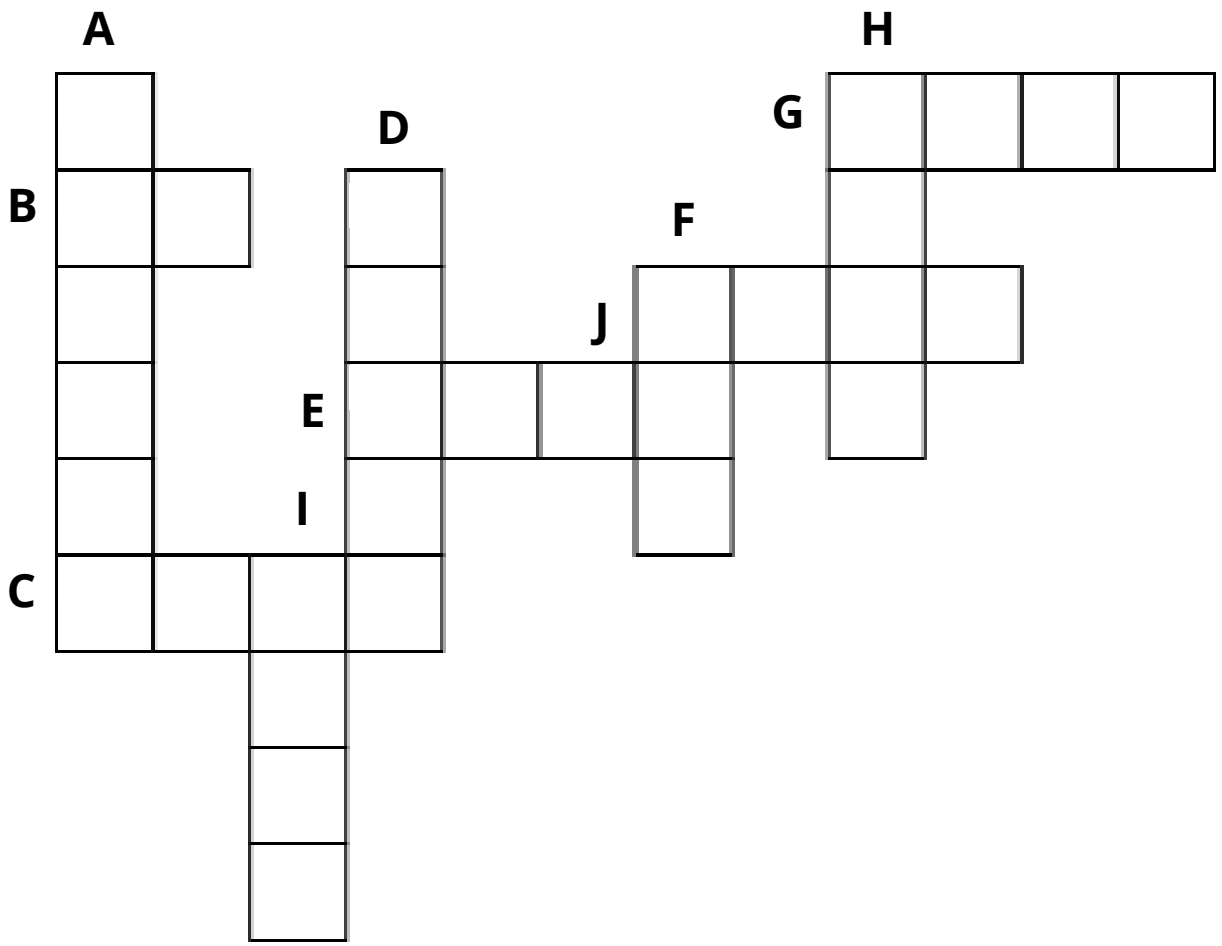

A -QUANTIDADE DE CERVOS

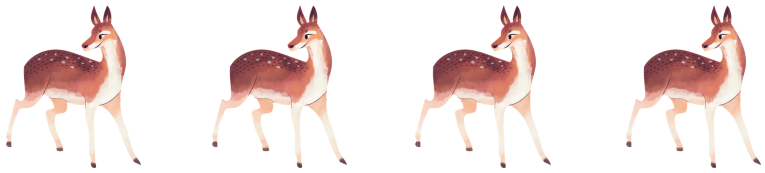

B - QUANTIDADE DE OGRO

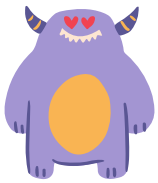

C - QUANTIDADE DE COELHOS

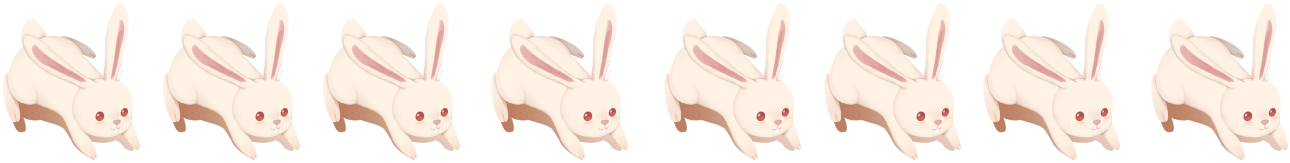

D - QUANTIDADE DE RAPOSAS

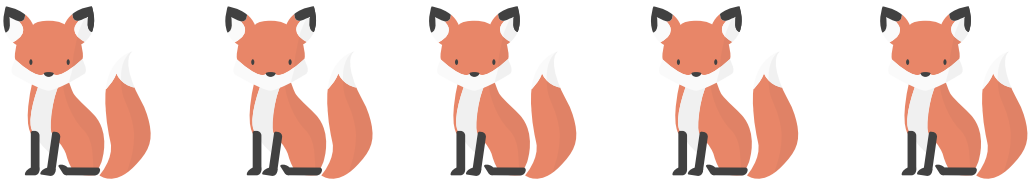

E - QUANTIDADE DE ESQUILOS

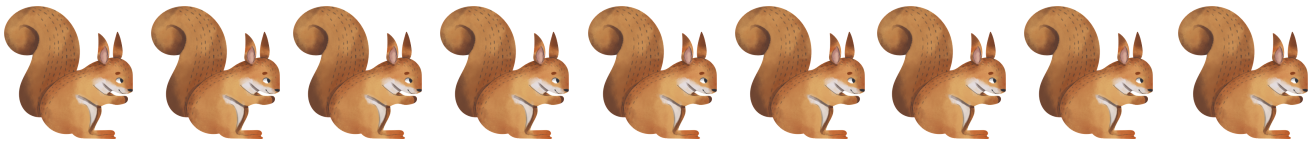

F- QUANTIDADE DE RATOS

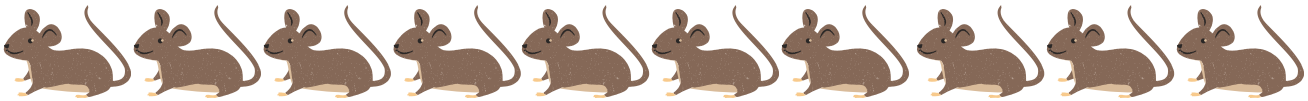

G- QUANTIDADE DE FAISÕES

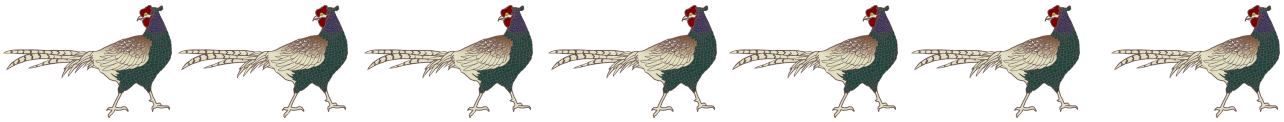

H - QUANTIDADE DE GUAXININS

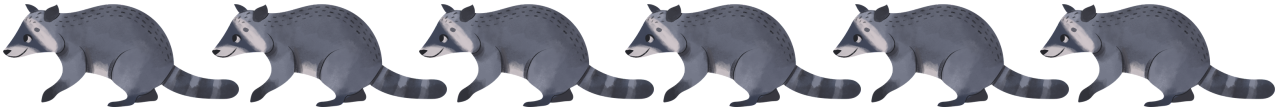

I - QUANTIDADE DE JAVALIS

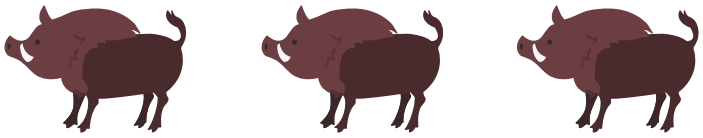

J - QUANTIDADE DE URSOS

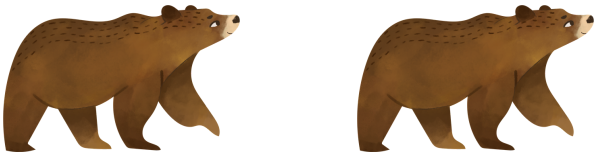